

**Uitwerkboekje VMBO - GL en TL - COMPEX**  
**2003**

tijdvak 1


**NATUUR- EN SCHEIKUNDE 1 CSE GL EN TL**

**NATUURKUNDE VBO-MAVO-D**

Naam kandidaat \_\_\_\_\_ Kandidaatnummer \_\_\_\_\_

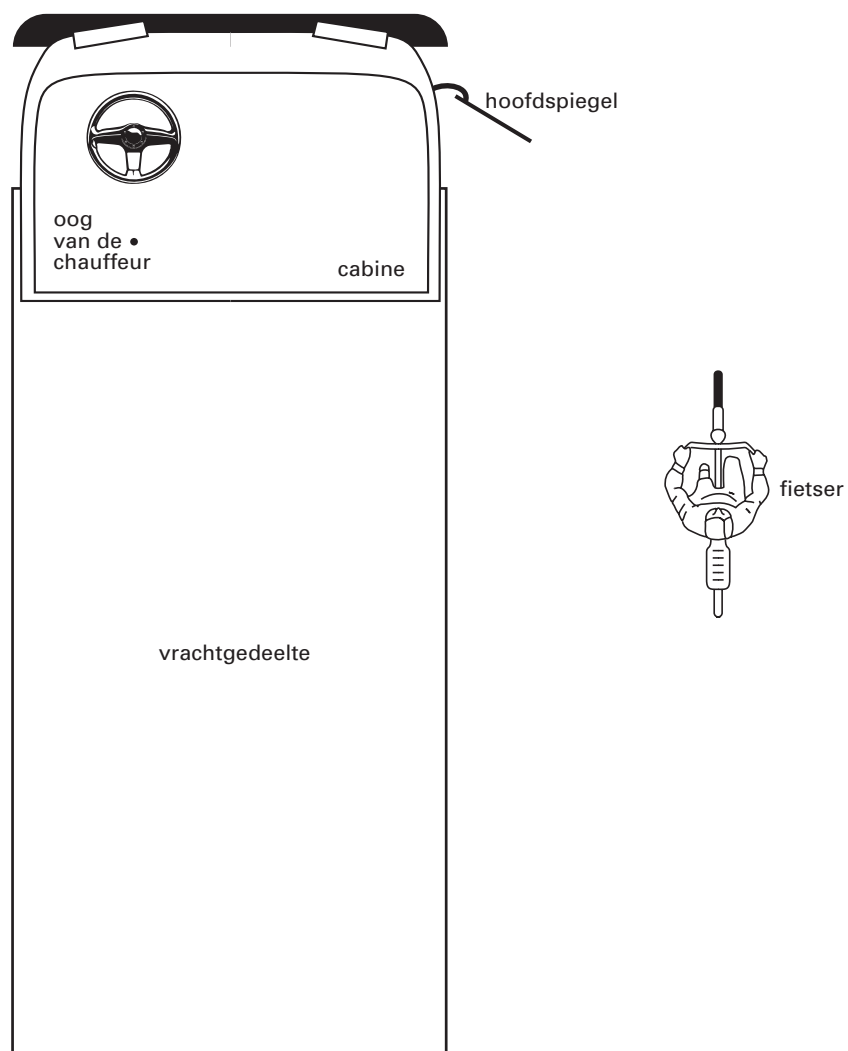
**VERGEET NIET HET UITWERKBOEKJE IN TE LEVEREN**

4



conclusie:

De chauffeur kan de fietser ..... (invullen wel/niet) zien

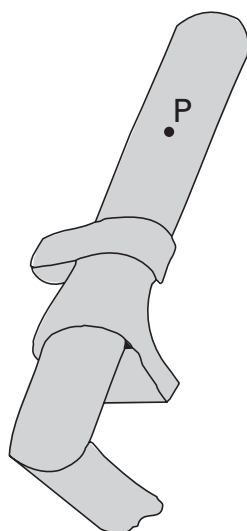


conclusie:

De fietser bevindt zich .....(invullen wel/niet) in de dode hoek

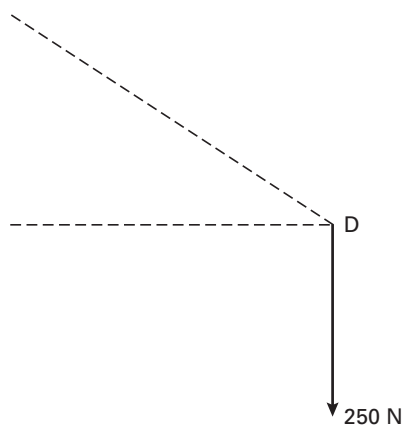
## KRAANOPENER

8



## OPKLAPBLAD

14



De grootte van de spankracht is.....: